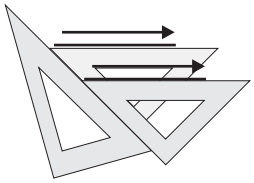

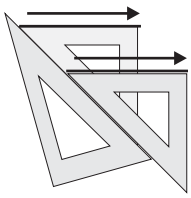

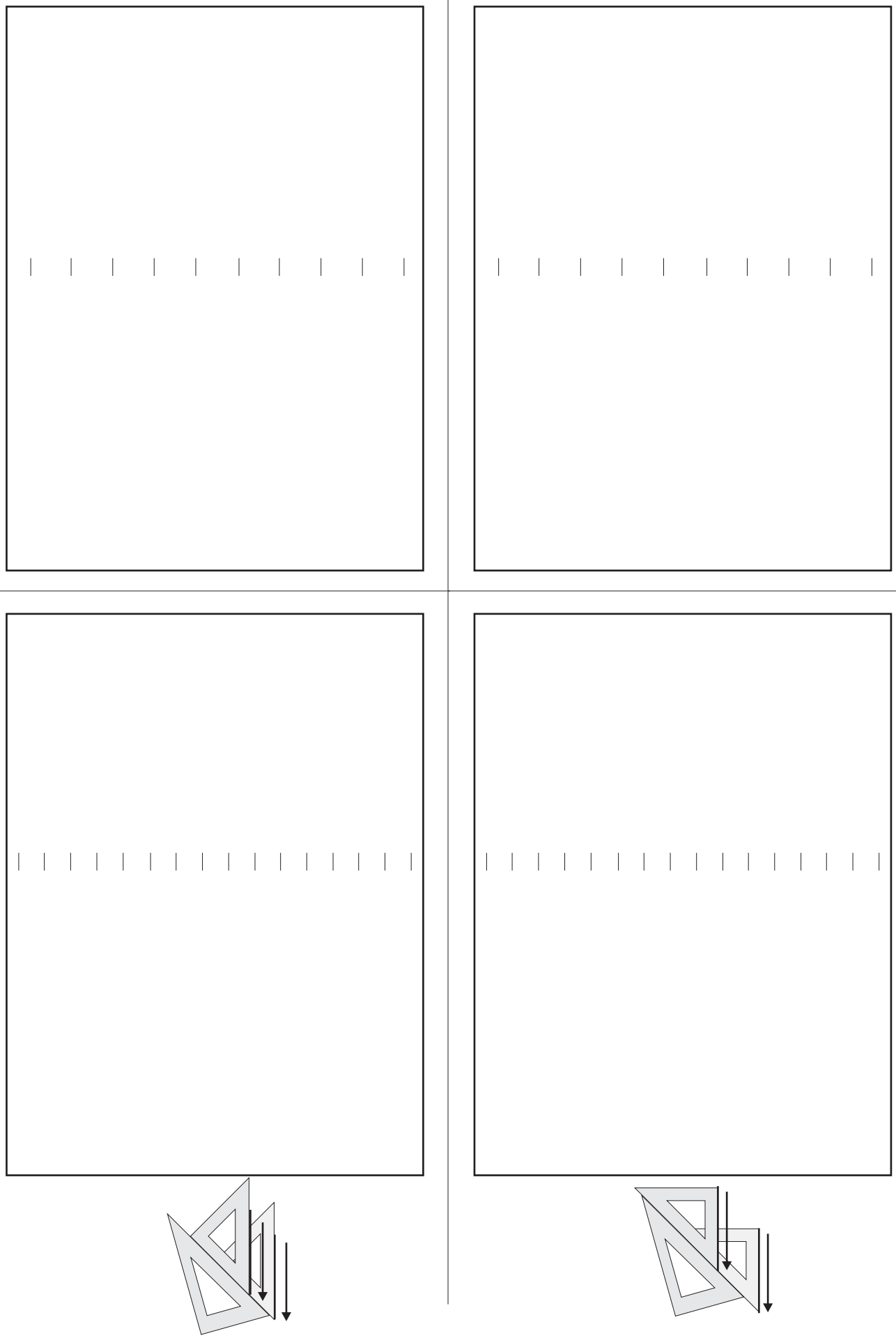

Lámina 1. Con la escuadra y el cartabón, trazar rectas paralelas por las divisiones indicadas. El trazado se realizará en el sentido indicado por la flecha.

Iñaki Biguri Zarraonandia

Instituto Nicolás Larburu - Barakaldo -	Nº, Nombre y Apellidos	Grupo y Fecha

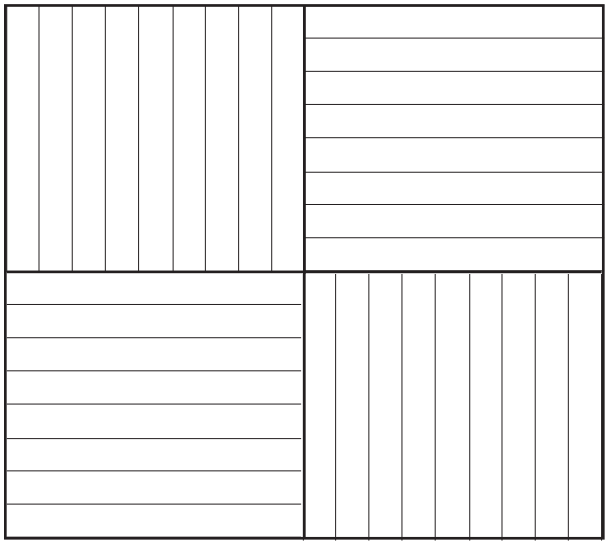

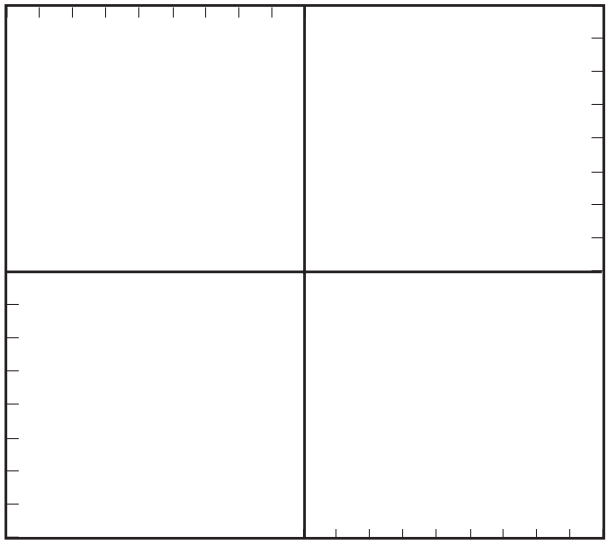

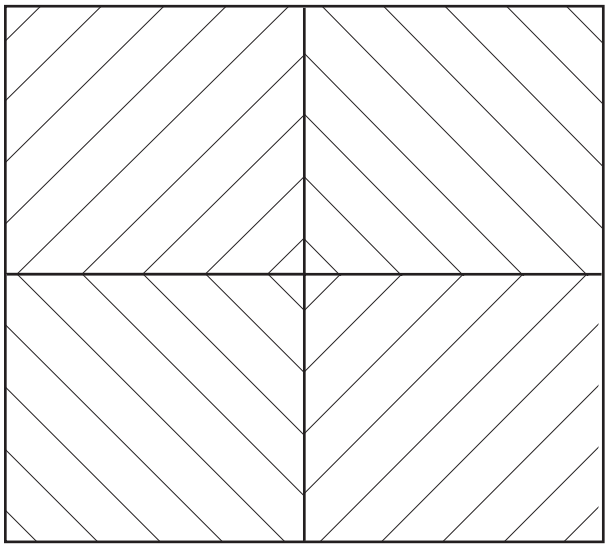

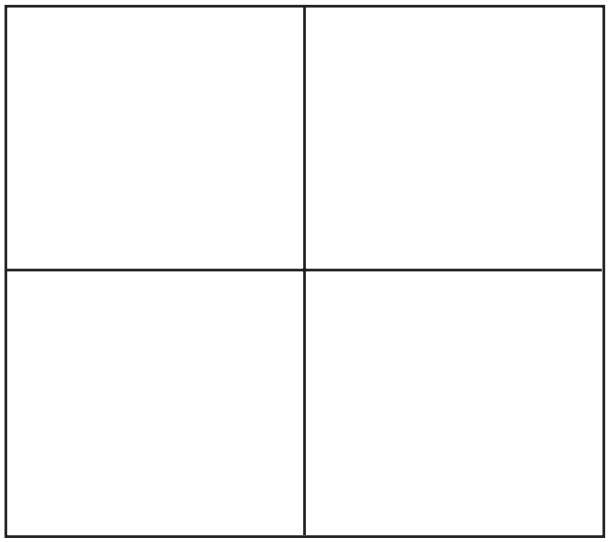

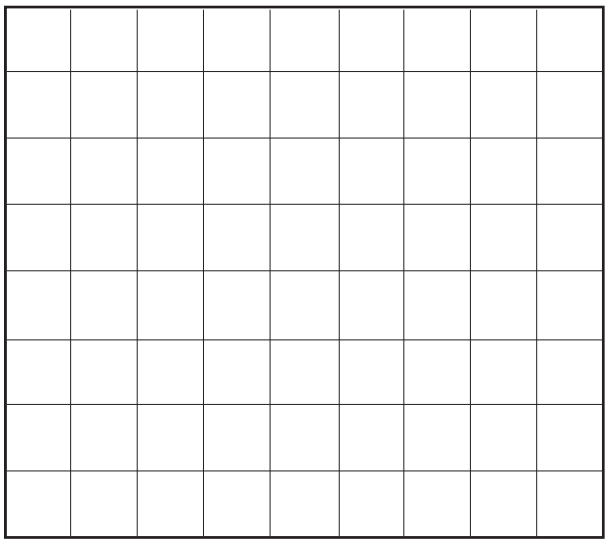

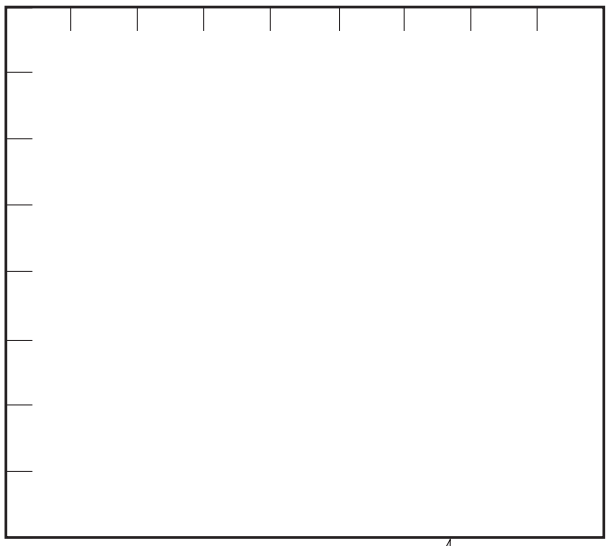

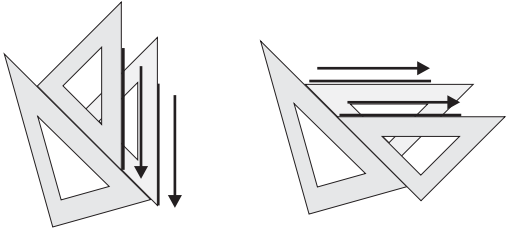

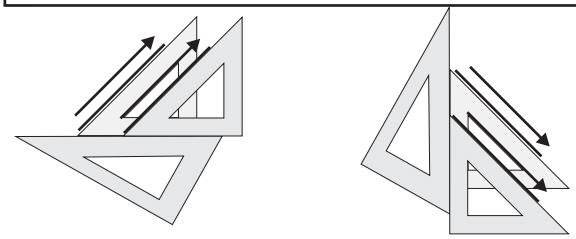

Lámina 2. Con la escuadra y el cartabón, trazar rectas paralelas por las divisiones indicadas. El trazado se realizará en el sentido indicado por la flecha del ejemplo.

Iñaki Biguri Zarraonandia

Instituto Nicolás Larburu - Barakaldo -	Nº, Nombre y Apellidos	Grupo y Fecha

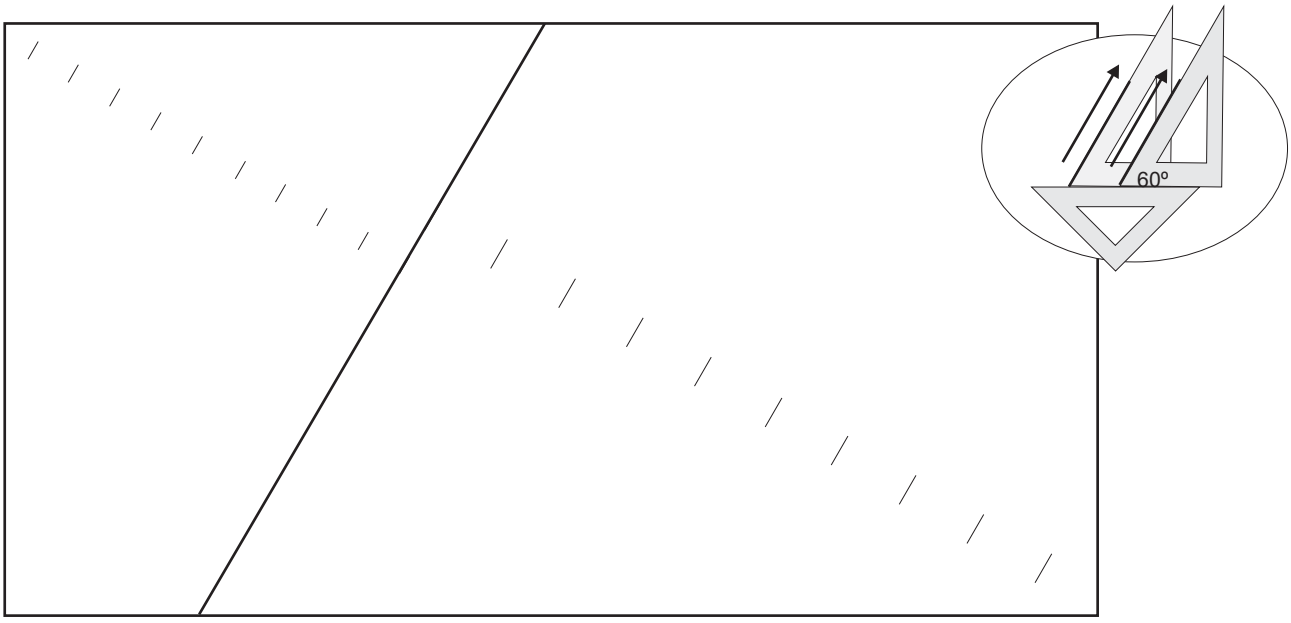

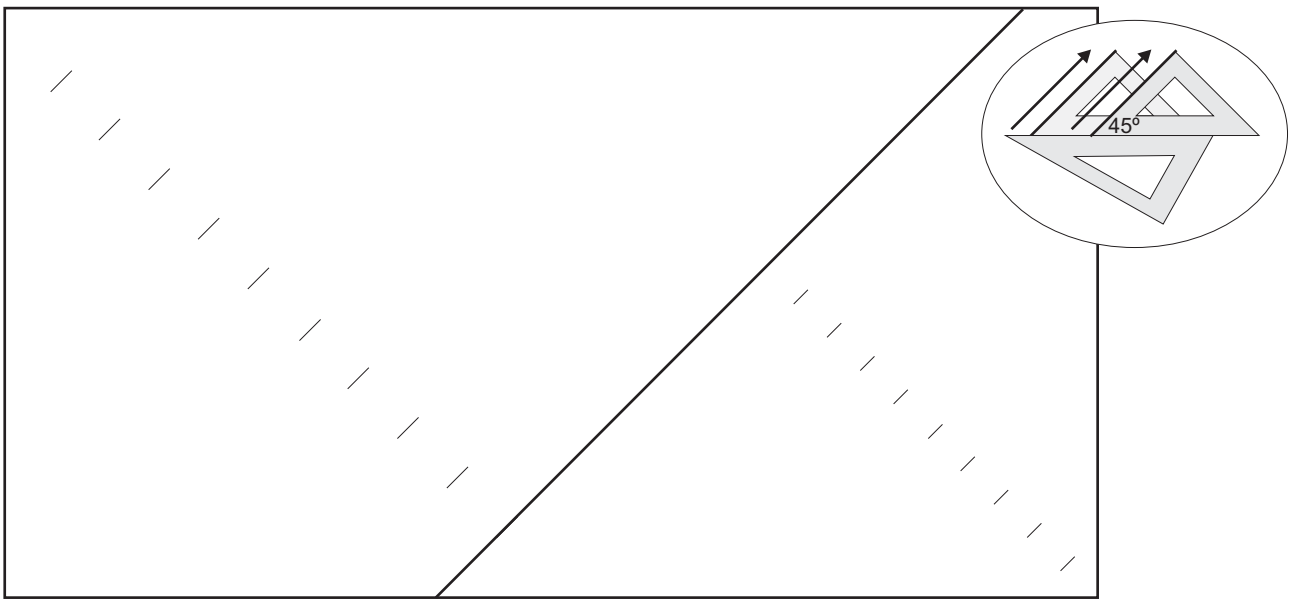

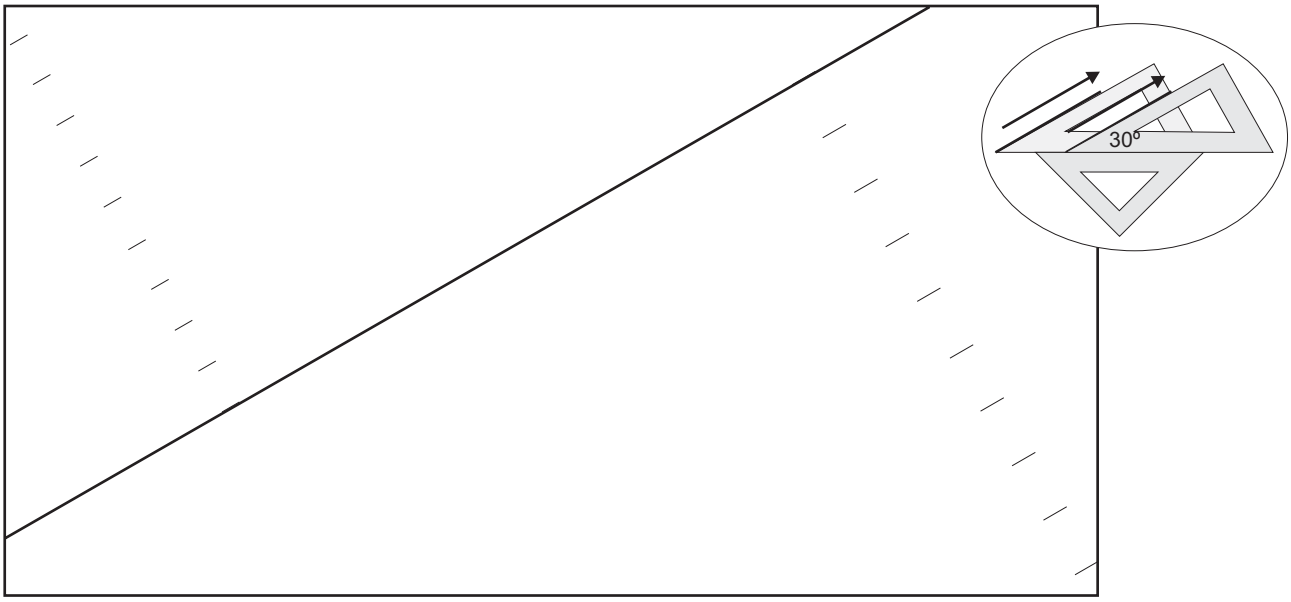

Lámina 3. Utilizando la escuadra y el cartabón, realizar en los espacios de la derecha el dibujo de la izquierda. El trazado se realizará en el sentido indicado por la flecha del ejemplo.

Iñaki Biguri Zarraonandia

Instituto Nicolás Larburu - Barakaldo -	Nº, Nombre y Apellidos	Grupo y Fecha

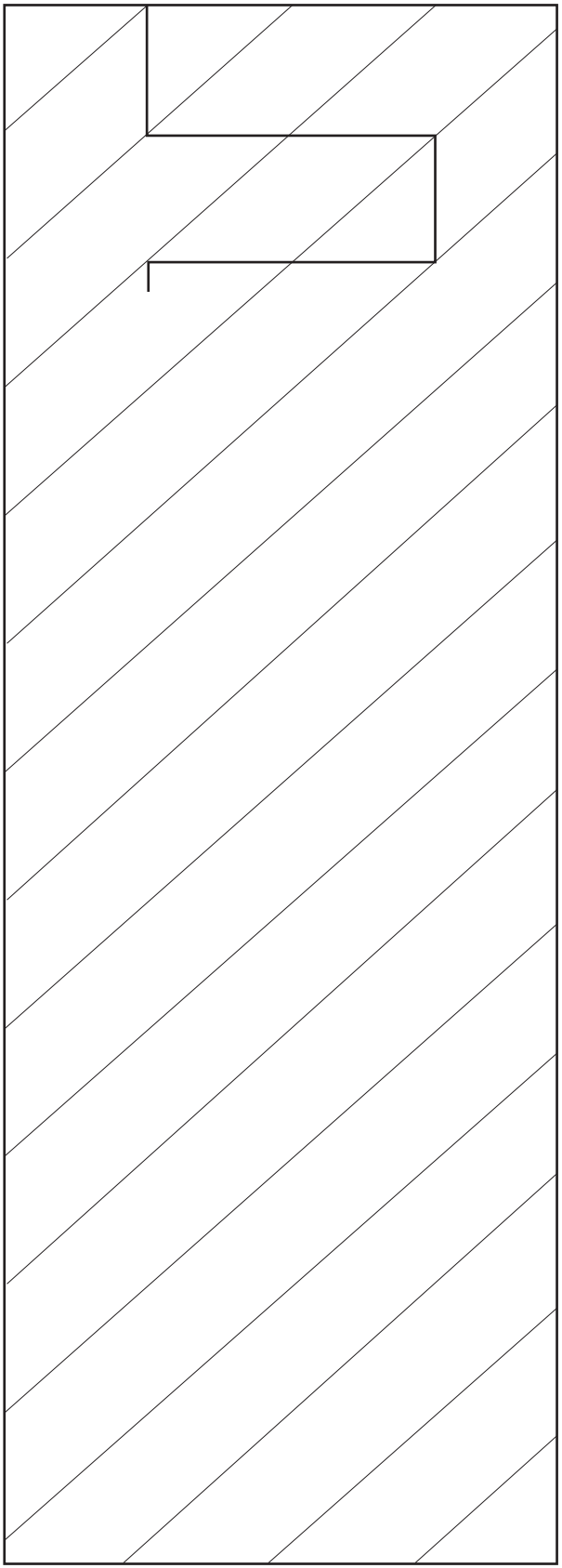

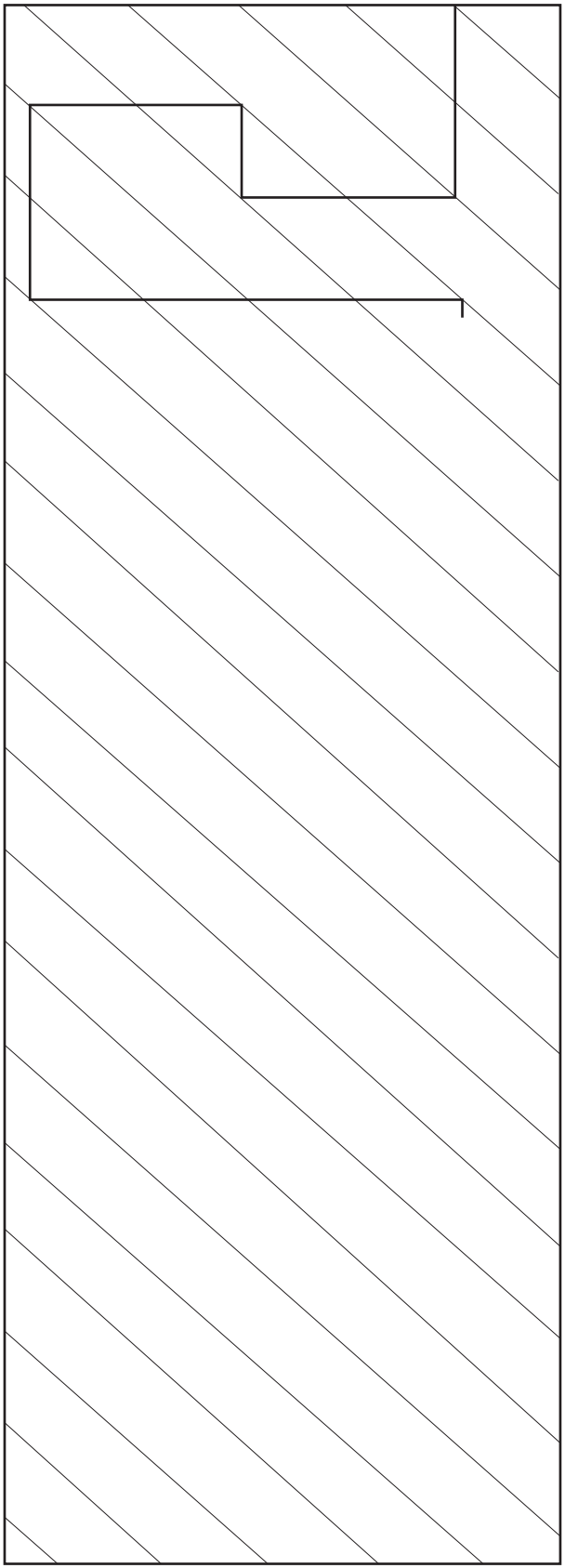

Lámina 4. Con la escuadra y el cartabón, trazar rectas paralelas a la línea modelo por las divisiones indicadas. El trazado se realizará en el sentido indicado por la flecha y manteniendo las plantillas según el ejemplo.

Iñaki Biguri Zarraonandia

Instituto Nicolás Larburu - Barakaldo -	Nº, Nombre y Apellidos	Grupo y Fecha

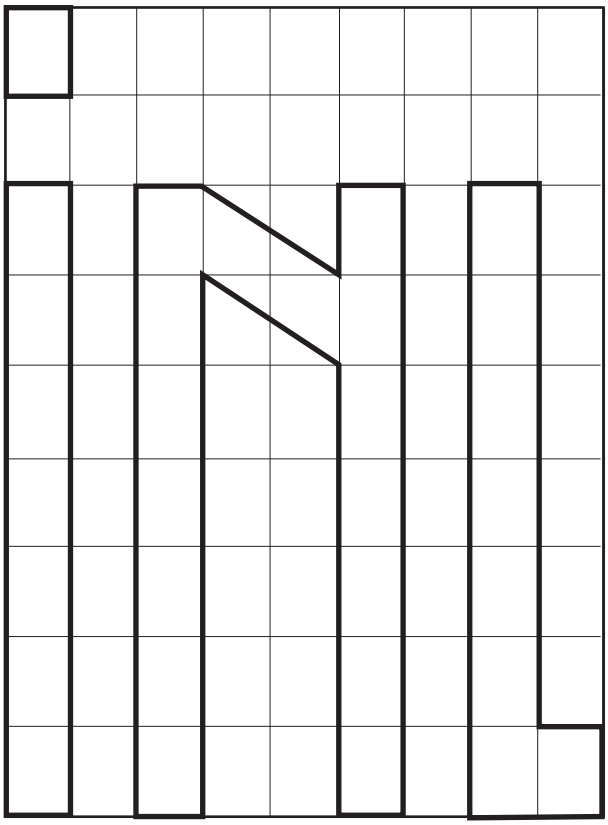

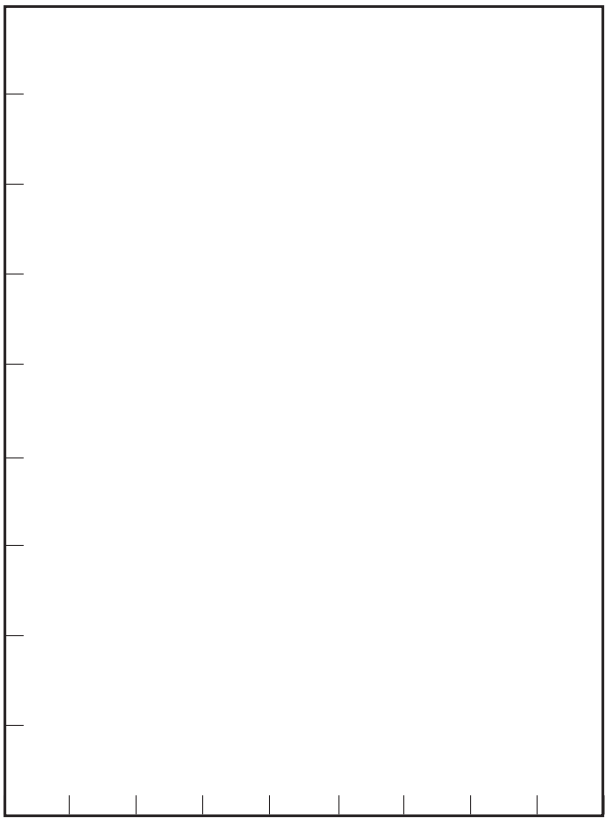

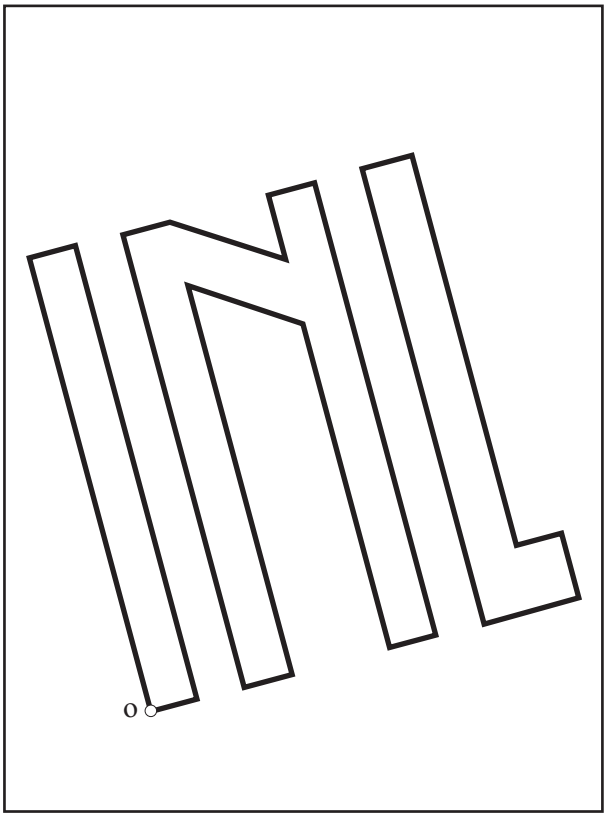

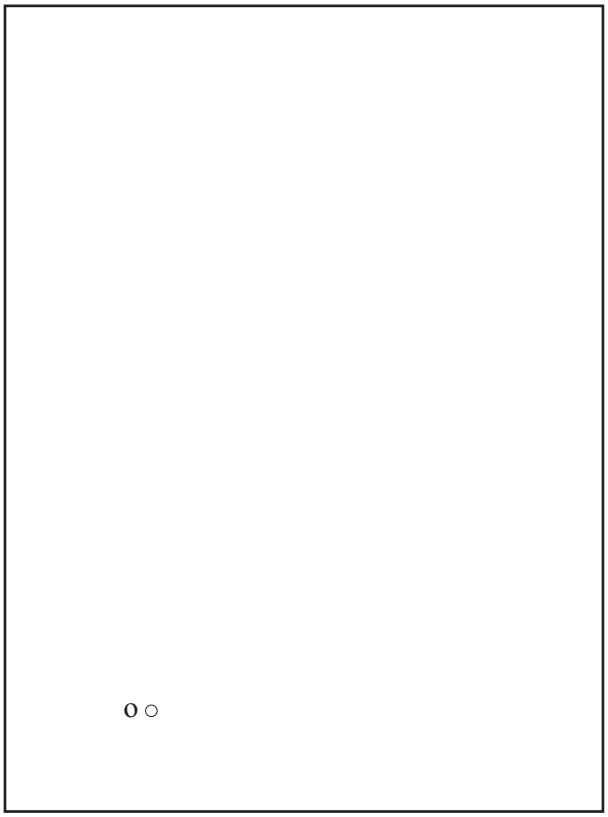

Lámina 5. Con la escuadra y el cartabón, trazar rectas paralelas y perpendiculares encerradas en la pauta, de forma que se repita el motivo inicial. El trazado se realizará en el sentido indicado por la flecha.

Iñaki Biguri Zarraonandia

Instituto Nicolás Larburu - Barakaldo -	Nº, Nombre y Apellidos	Grupo y Fecha

Lámina 6a. Con la escuadra y el cartabón, y ayudado de las marcas, reproducir en el recuadro de la derecha, el dibujo representado en la izquierda.

NOTA: La escuadra y el cartabón se deberán utilizar correctamente para determinar las paralelas y perpendiculares.

Lámina 6b. A partir del punto O, y utilizando la escuadra y el cartabón, reproducir en el recuadro de la derecha, el dibujo representado en la izquierda.

NOTA: Para trasladar las medidas necesarias del dibujo de la izquierda al de la derecha, se utilizará el compás.

Iñaki Biguri Zarraonandia

Instituto Nicolás Larburu - Barakaldo -	Nº, Nombre y Apellidos	Grupo y Fecha

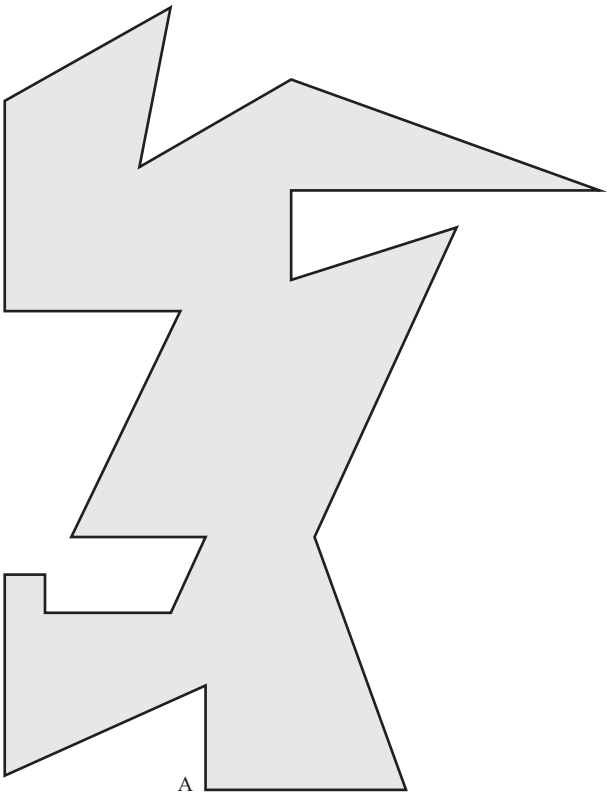

A _____

Ejercicio 7

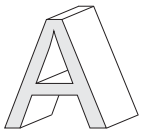

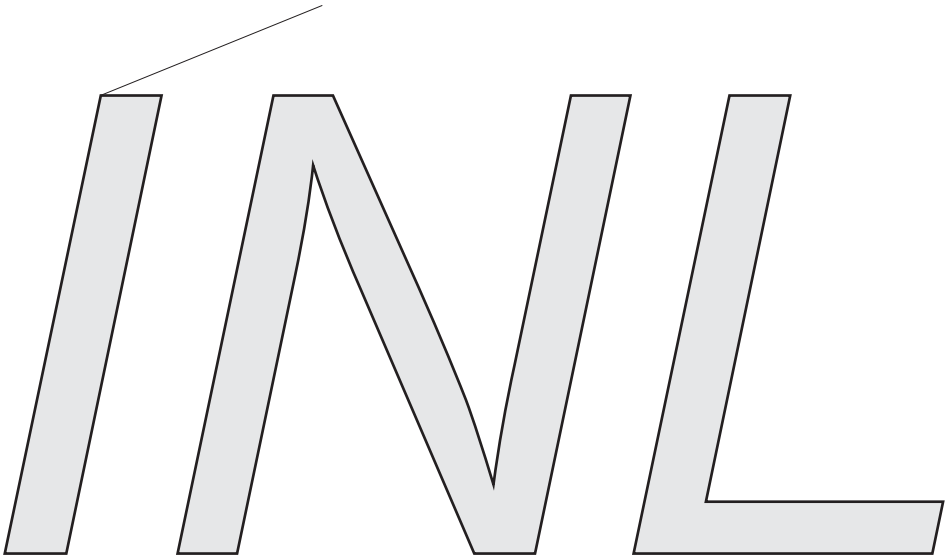

a. Copiar la figura de la izquierda en la derecha a partir del punto A y mediante paralelas. Utilizar la escuadra y el cartabón.

Ejercicio 7b. Utilizando la escuadra y el cartabón, mediante paralelas, dar profundidad a las siglas INL, de la misma forma que la realizada con la letra A.

Iñaki Biguri Zarraonandia

Instituto Nicolás Larburu - Barakaldo -	Nº, Nombre y Apellidos	Grupo y Fecha